5 lapins

Combien de lapins sont dans la cabane ?

1

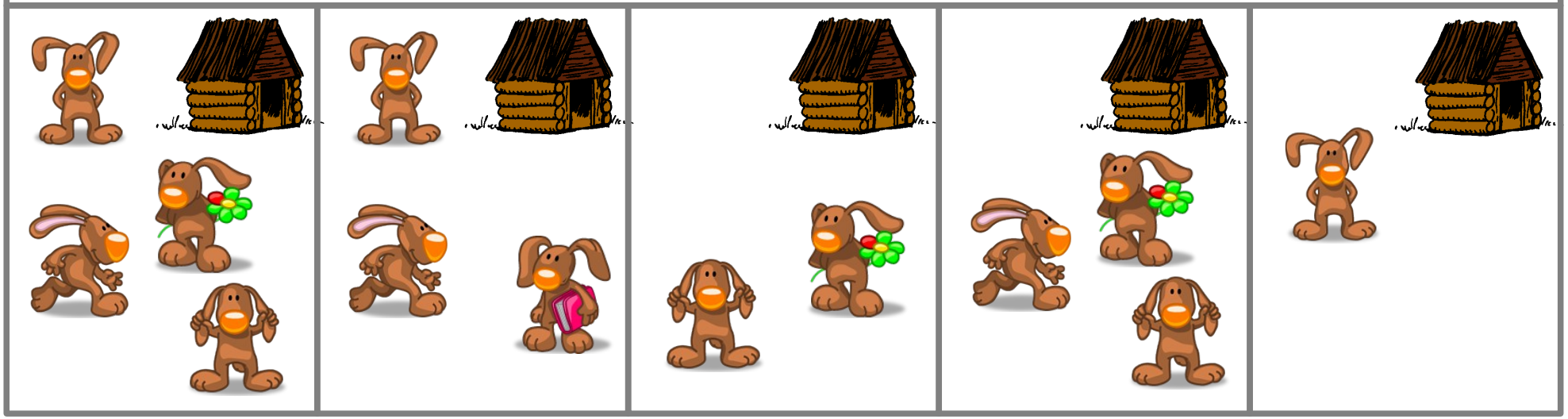

5 lapins

Combien de lapins sont dans la cabane ?

2

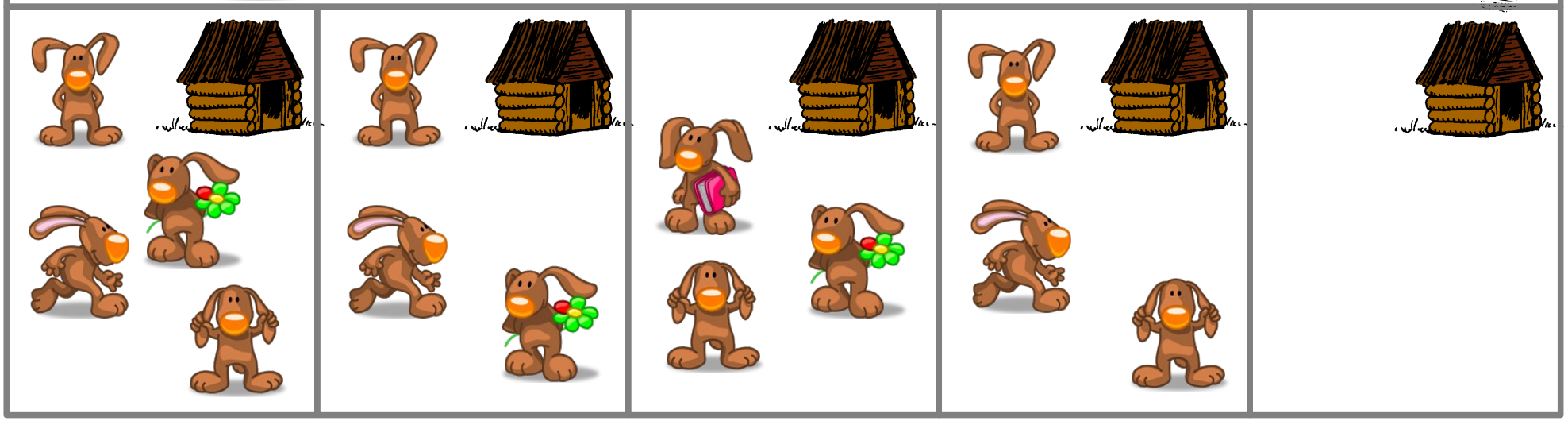

5 lapins 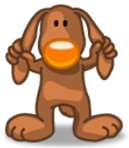

Combien de lapins sont dans la cabane ? 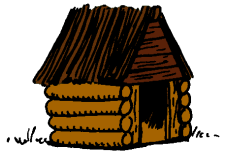

3

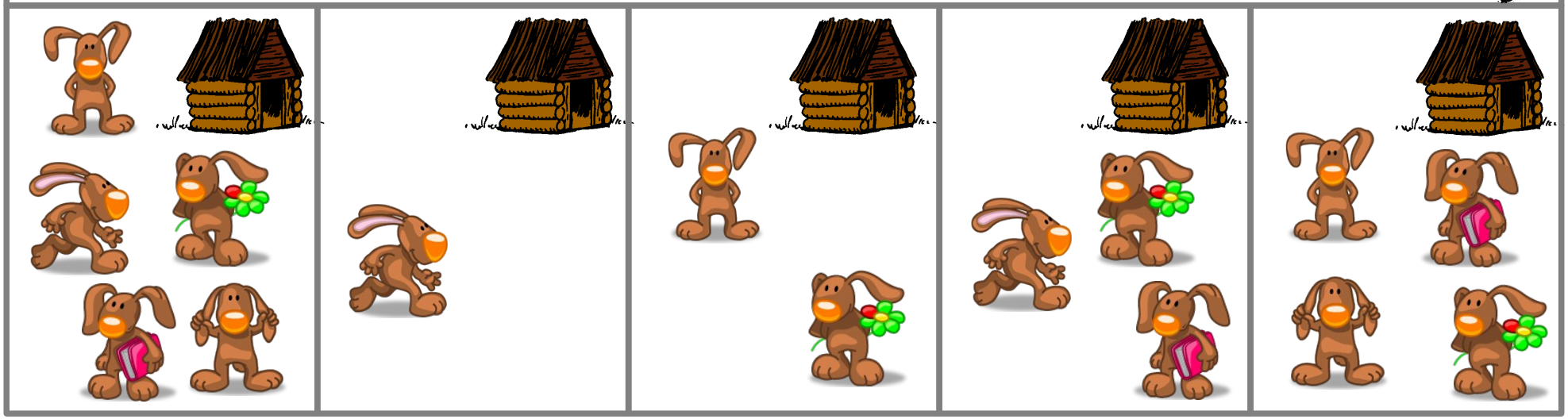

5 lapins 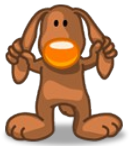

Combien de lapins sont dans la cabane ? 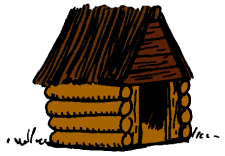

4

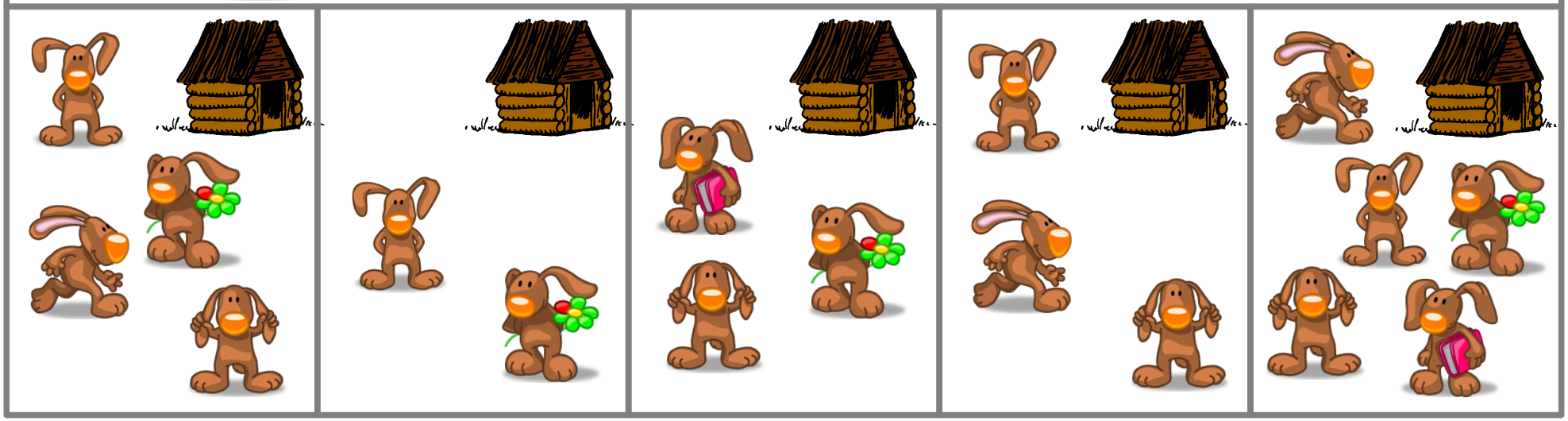

10 lapins

Combien de lapins sont dans la cabane ?

5

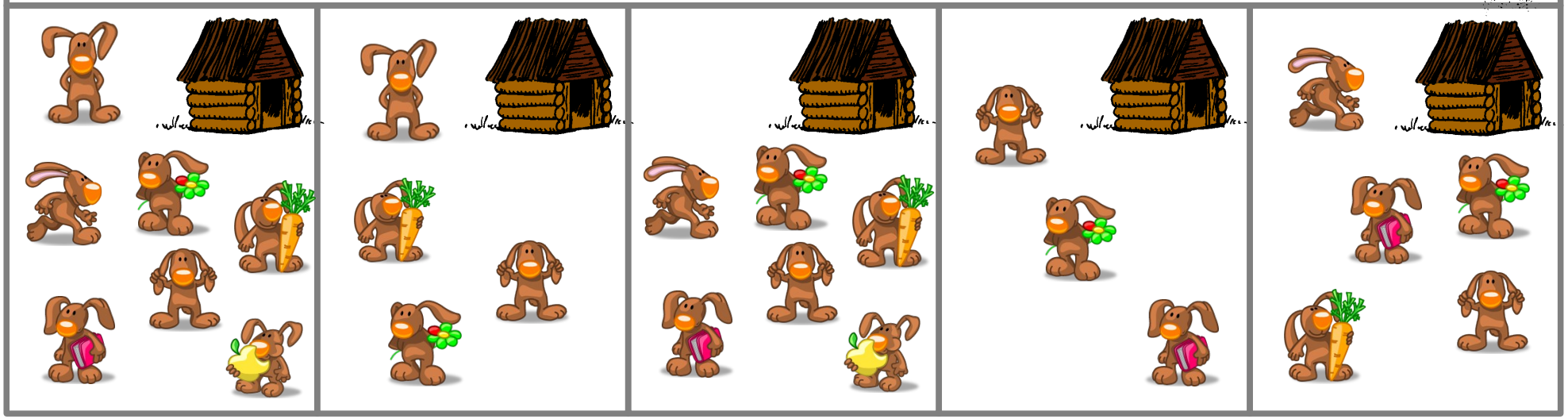

10 lapins

Combien de lapins sont dans la cabane ?

6

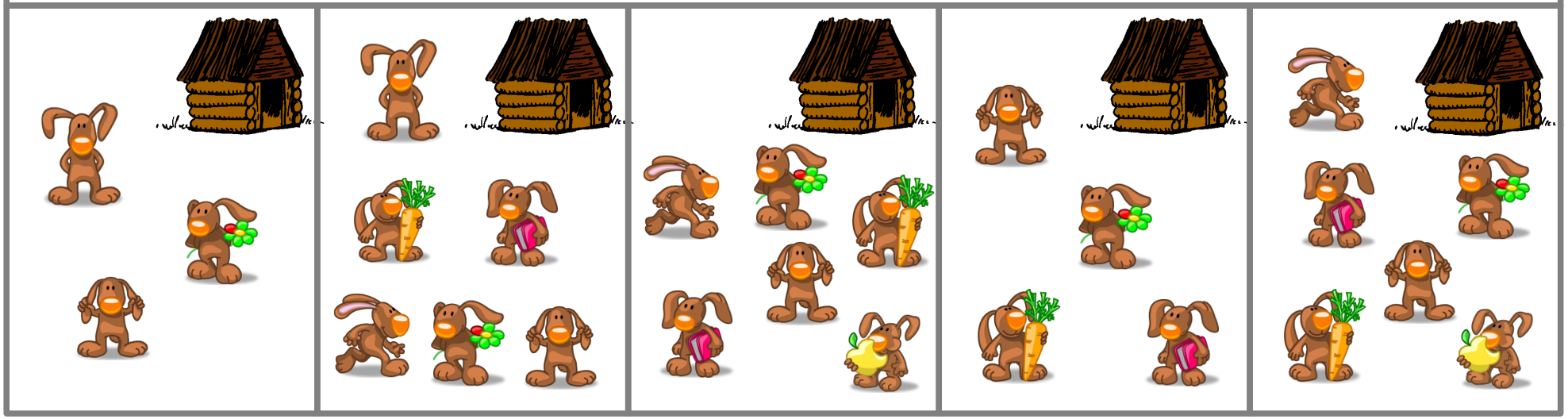

10 lapins

Combien de lapins sont dans la cabane ?

7

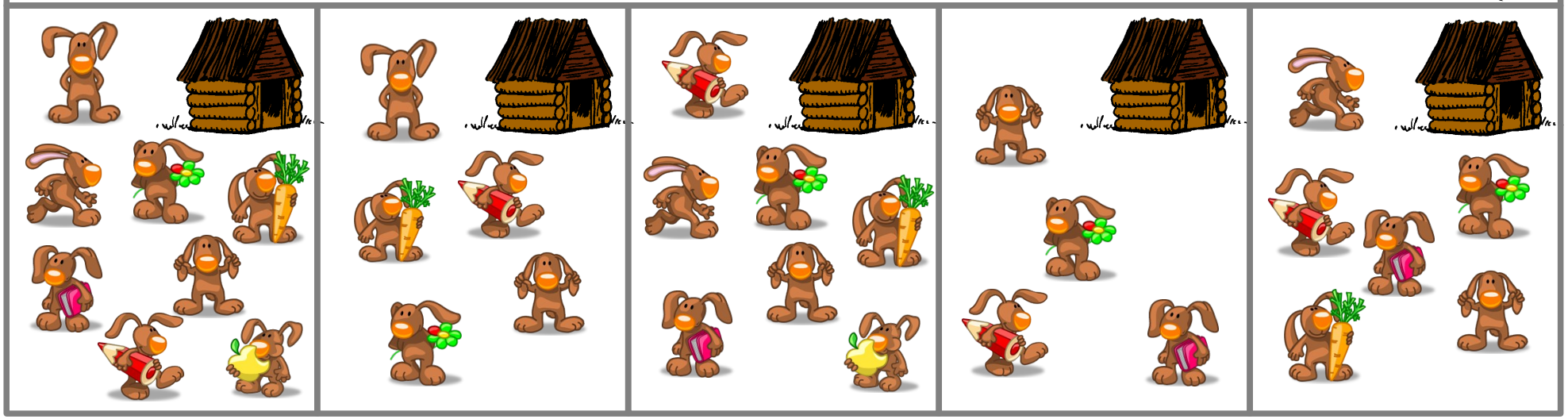

10 lapins

Combien de lapins sont dans la cabane ?

8

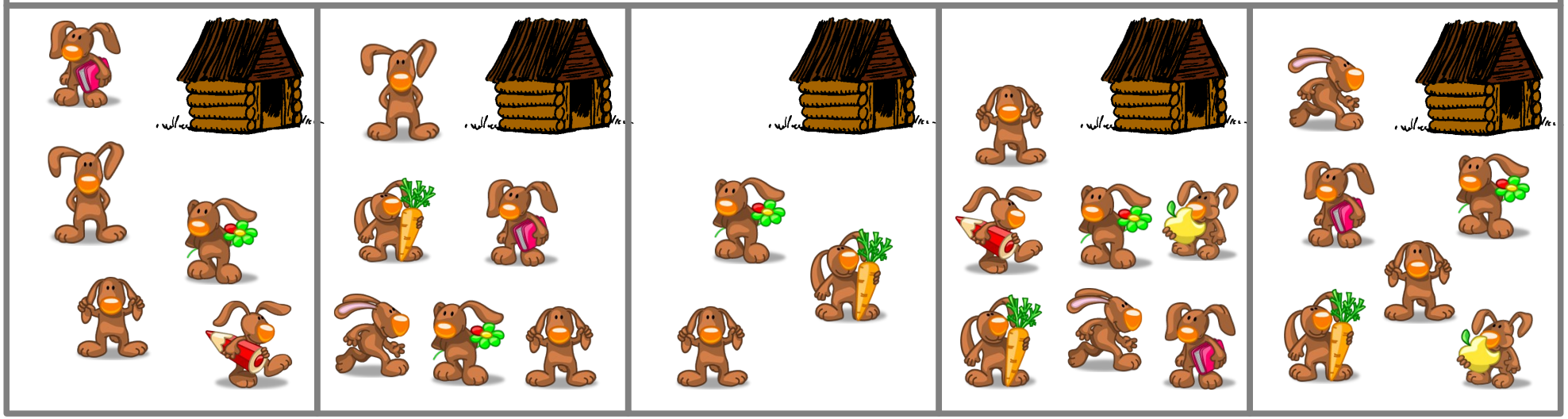

10 lapins

Combien de lapins sont dans la cabane ?

9

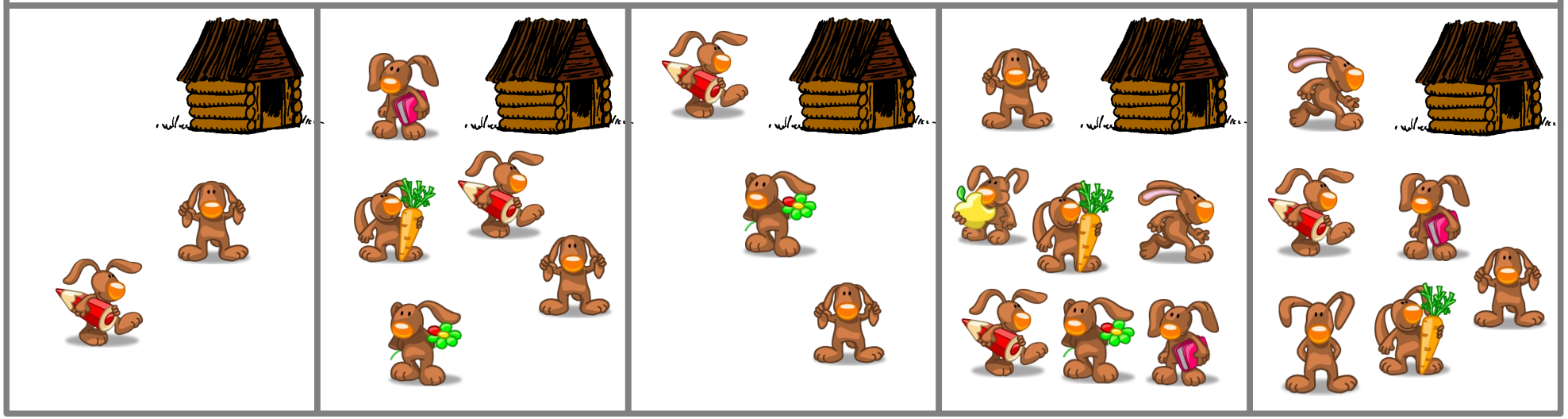

10 lapins

Combien de lapins sont dans la cabane ?

10

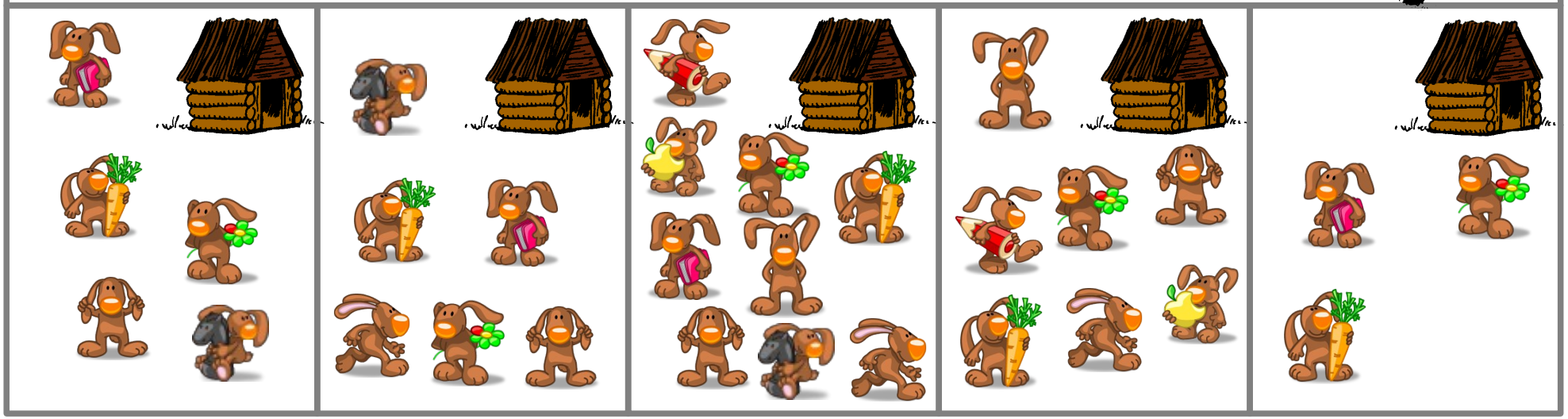